NUME _____ PROFESOR _____

GRUPA _____ DATA: _____

CARE ESTE MAI LUNG?

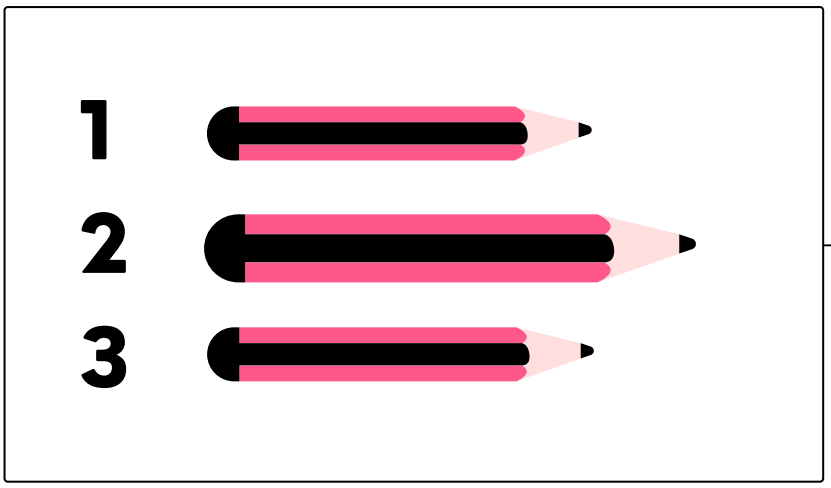

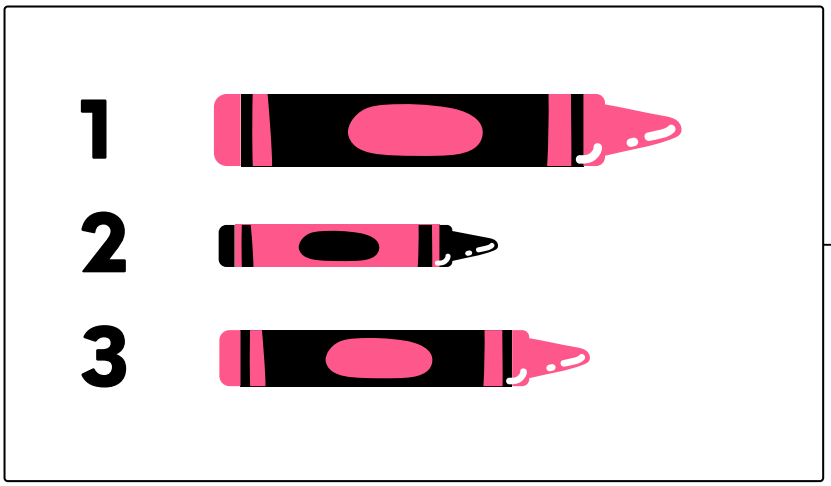

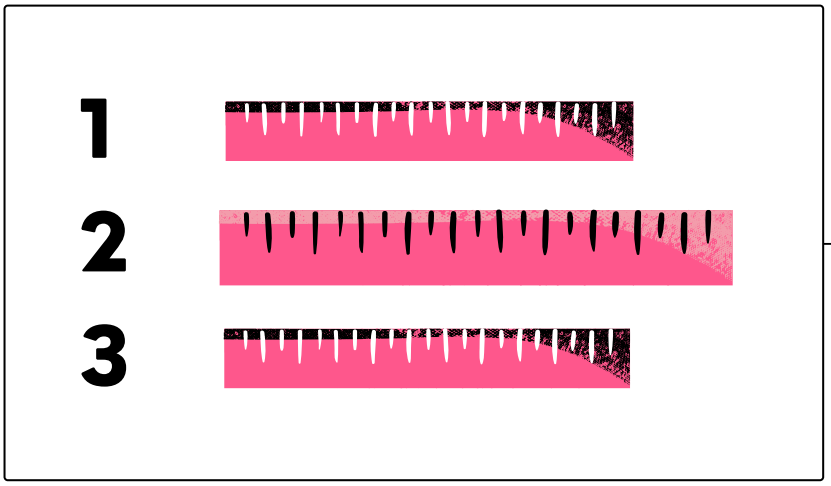

CARE DINTRE CREIOANE ESTE MAI LUNG? SCRIE NUMĂRUL CORESPUNZĂTOR ÎN CĂSUTĂ!