NUMĂRUL ȘI CIFRA 7

- **Numără florile din imagine și spune câte sunt.**

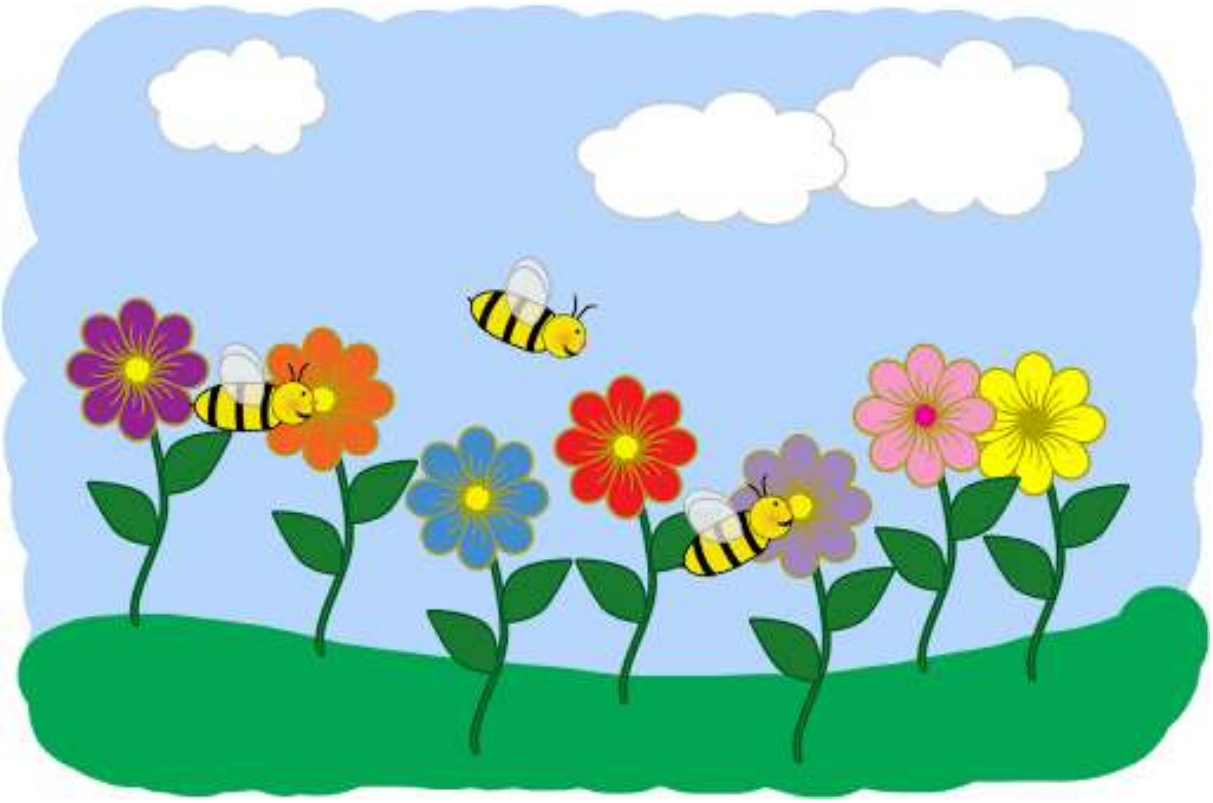

- **Trasează cifra 7 pe contur.**

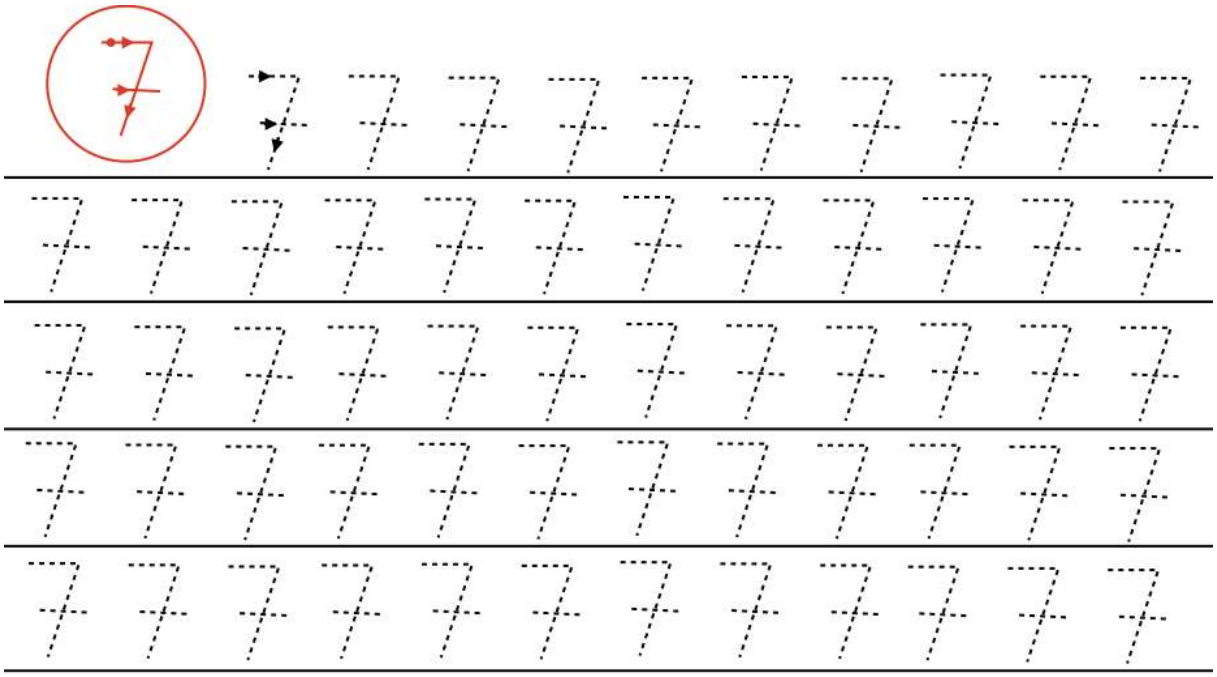

- **Scrie frumos cifra 7.**

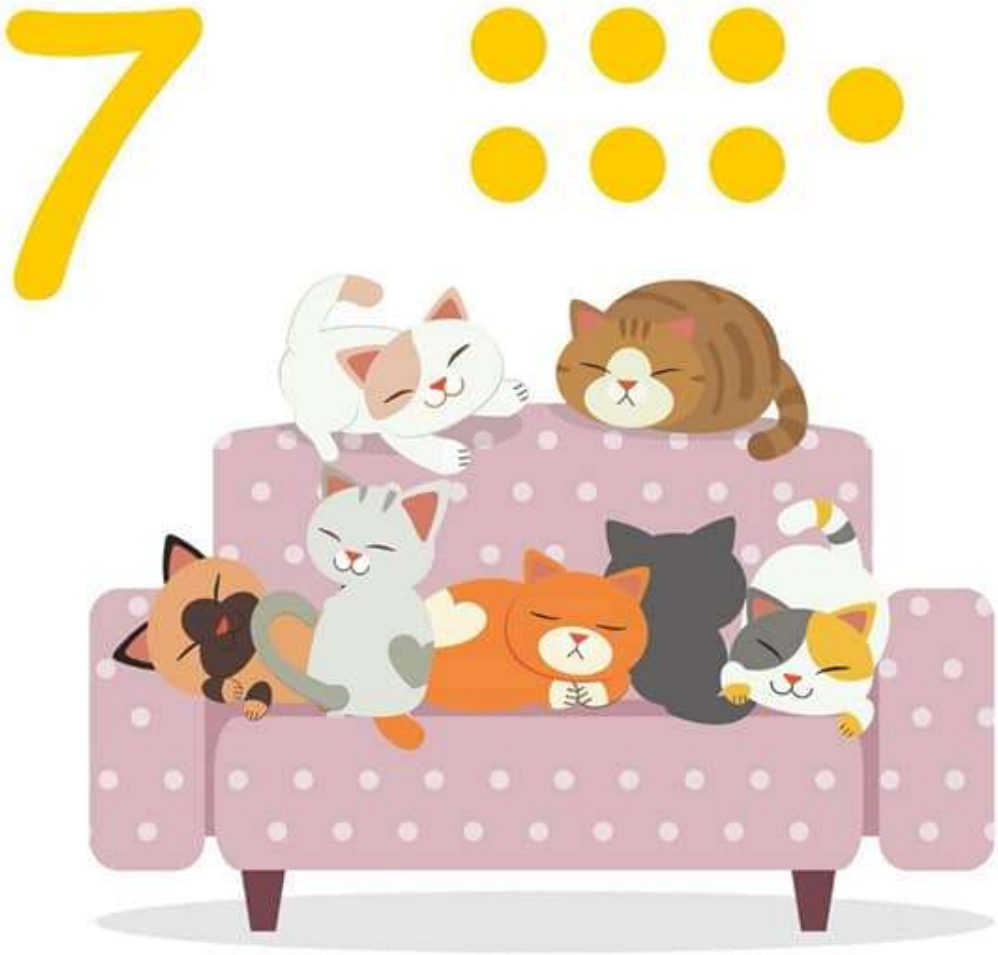

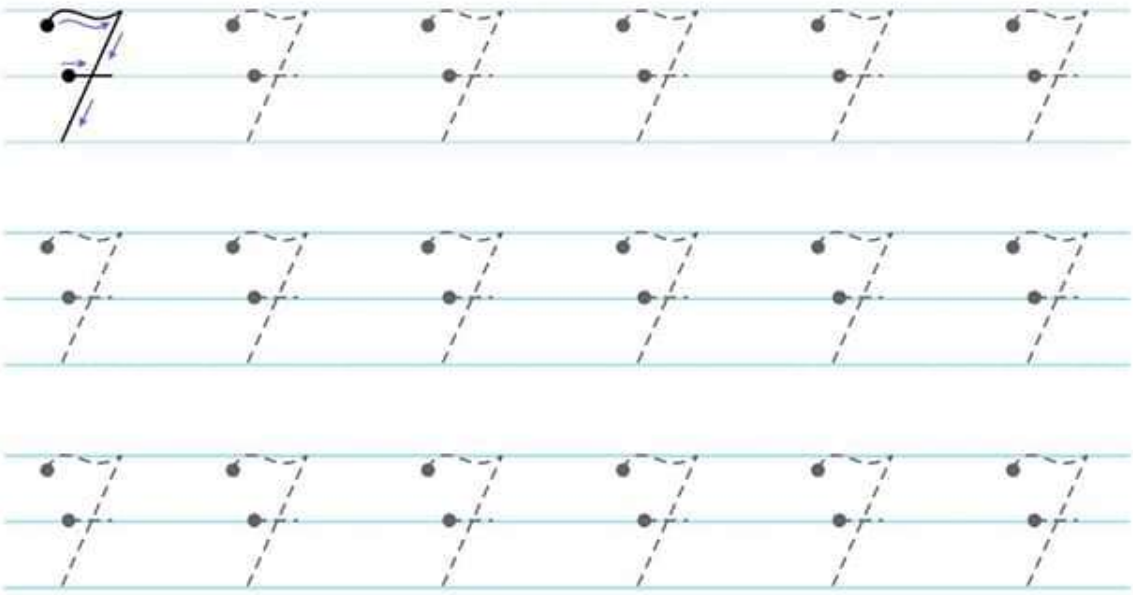

© vk.com/sunmommy

- **Numărăm și adunăm !**

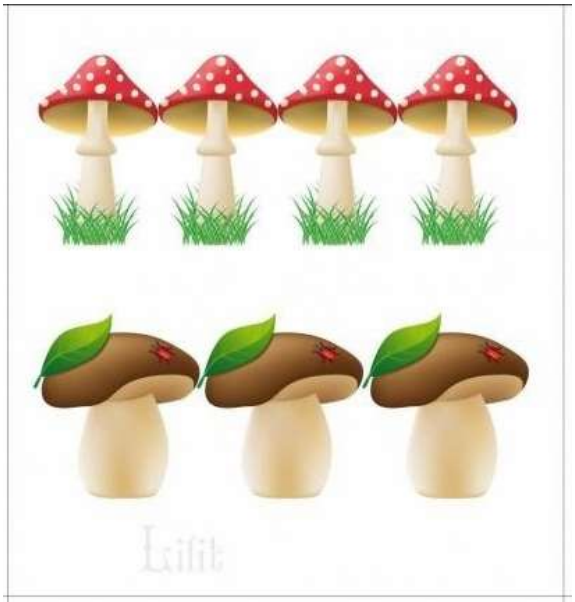

4+3=

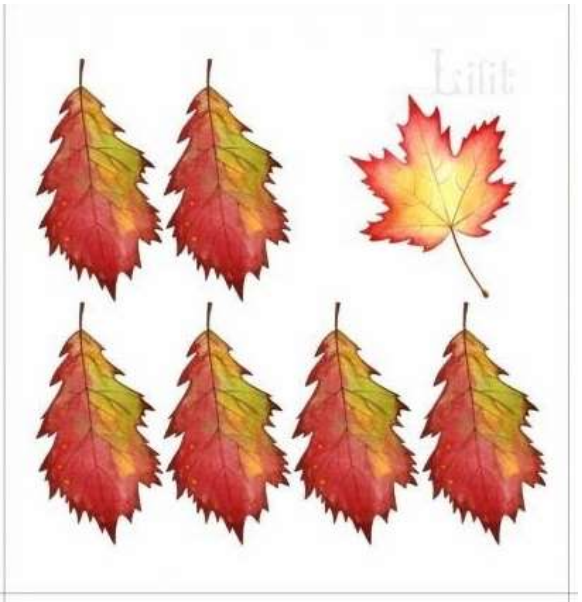

6+1=

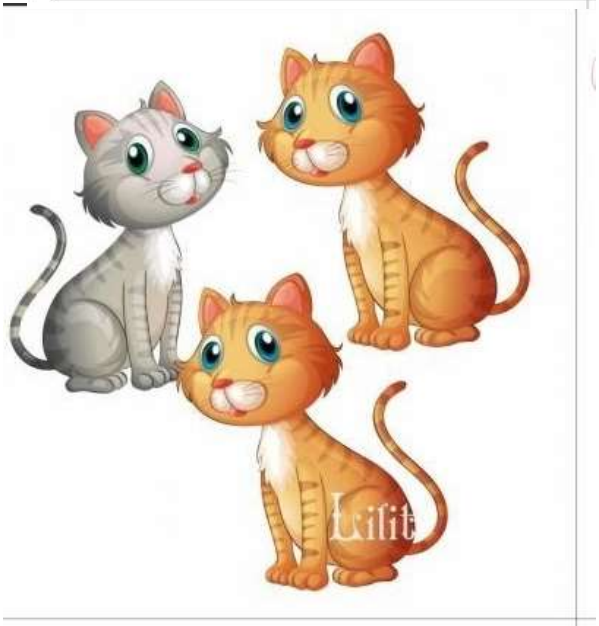

2+1=

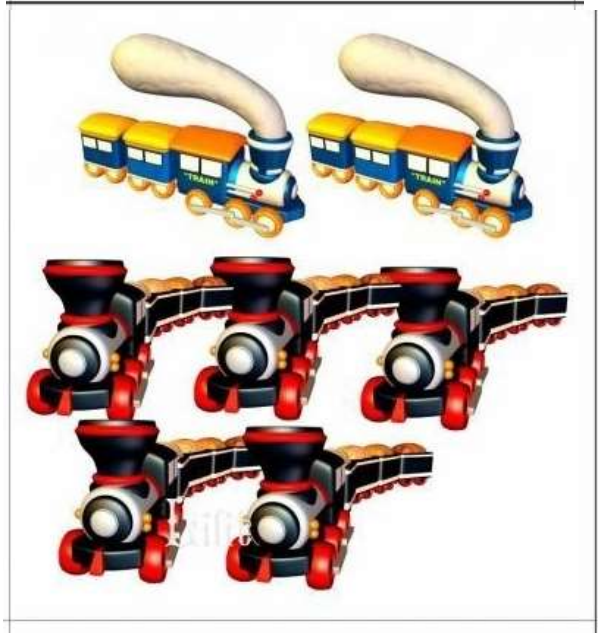

5+2=

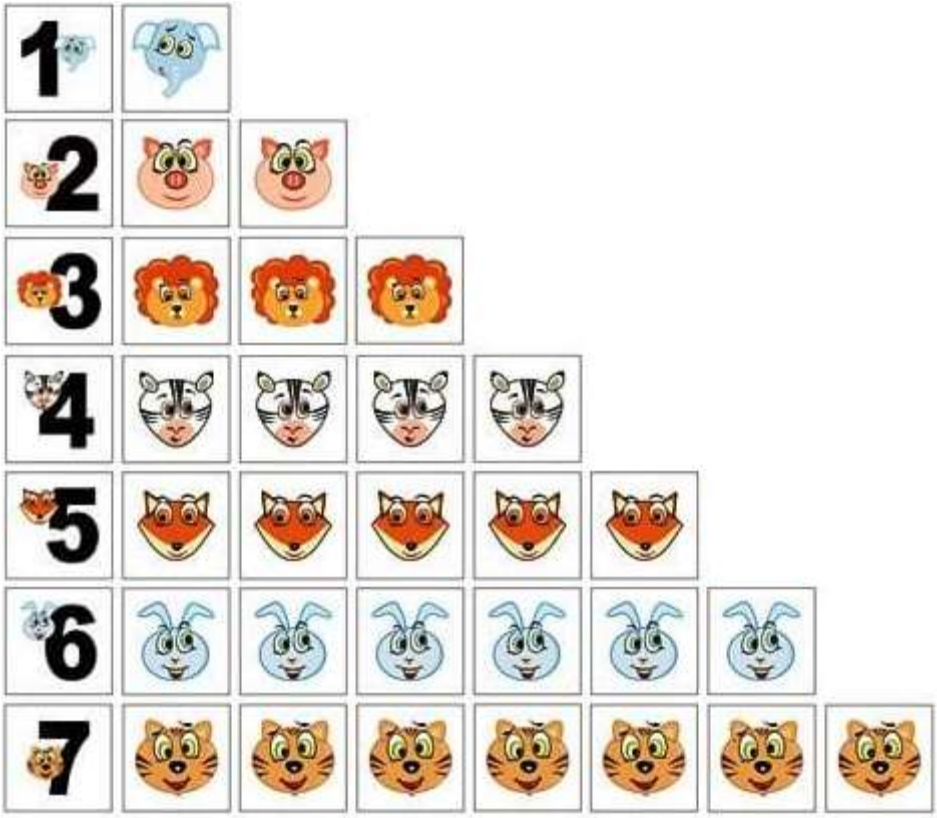

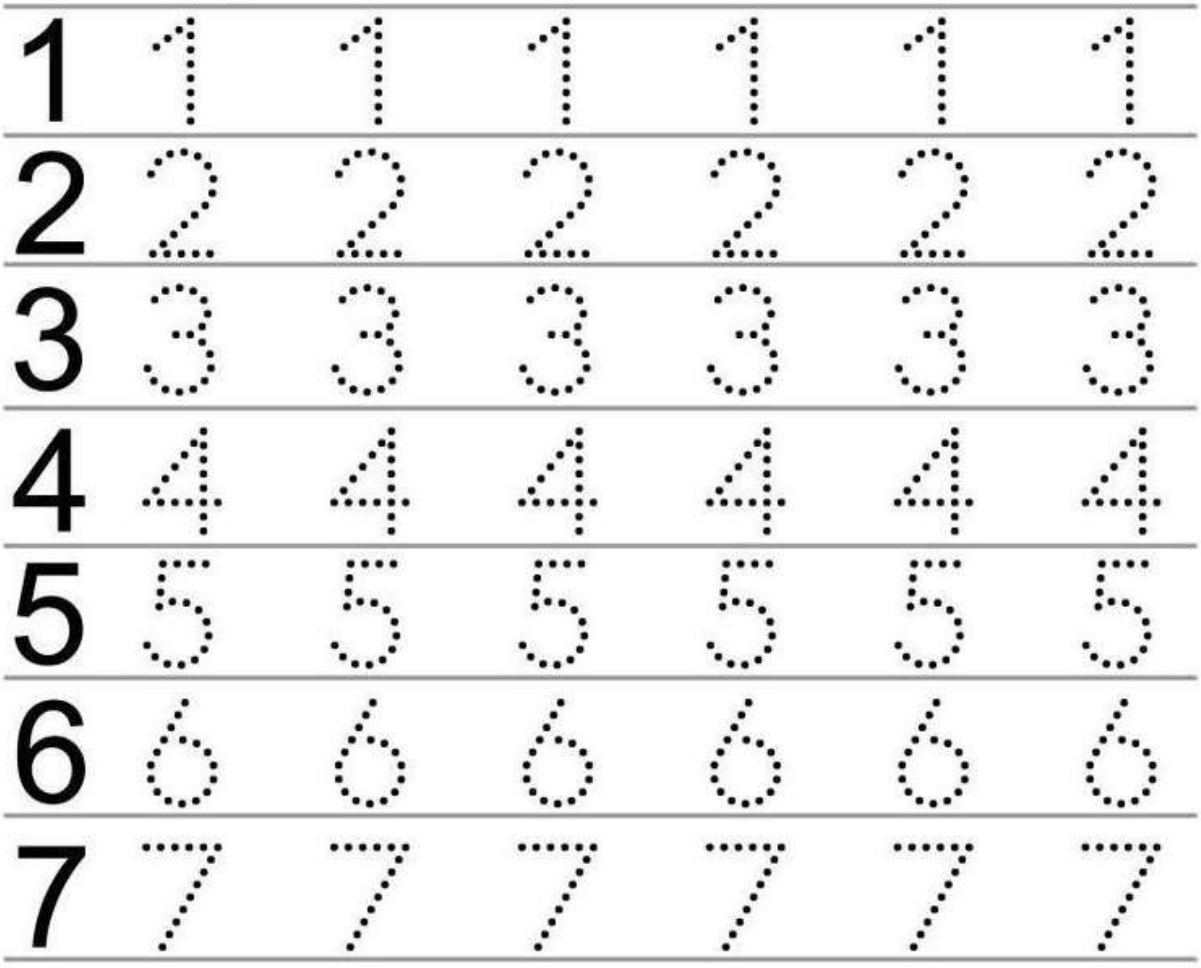

- **Urmărește scara numerică, apoi trasează cifrele pe contur.**