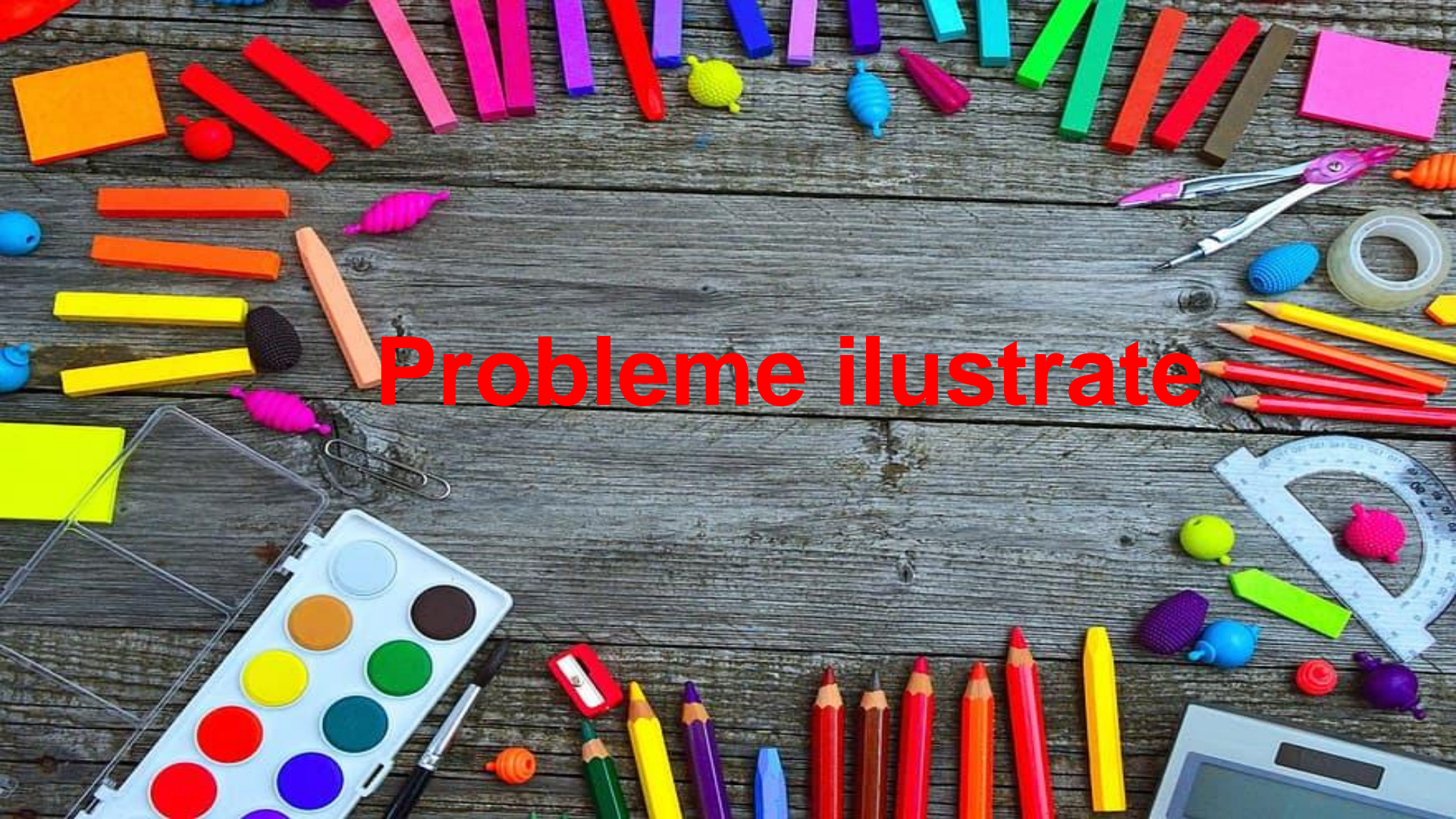

Probleme ilustrate

În grădina bunicii erau 8 câini. Au mai venit 2 câini. Câți câini sunt acum (în total)?

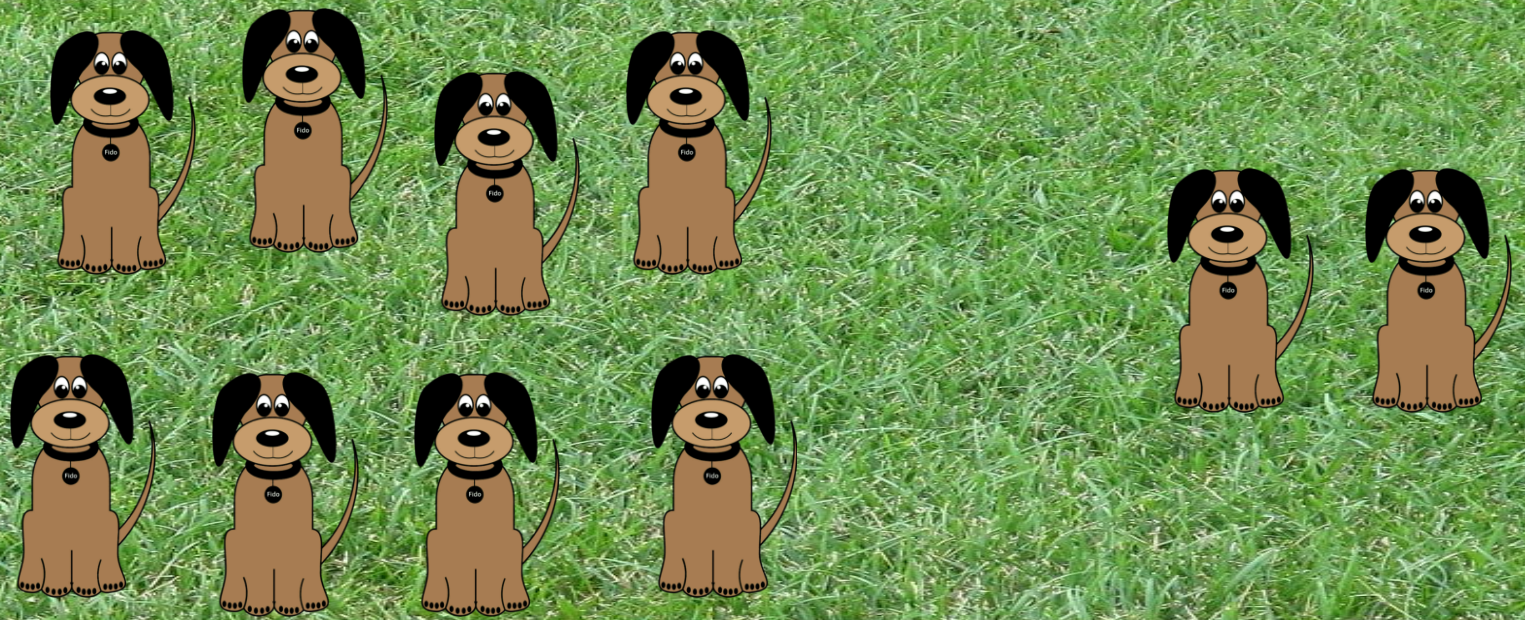

În copac sunt 9 păsări. 4 dintre ele zboară. Câte păsări au rămas în copac?

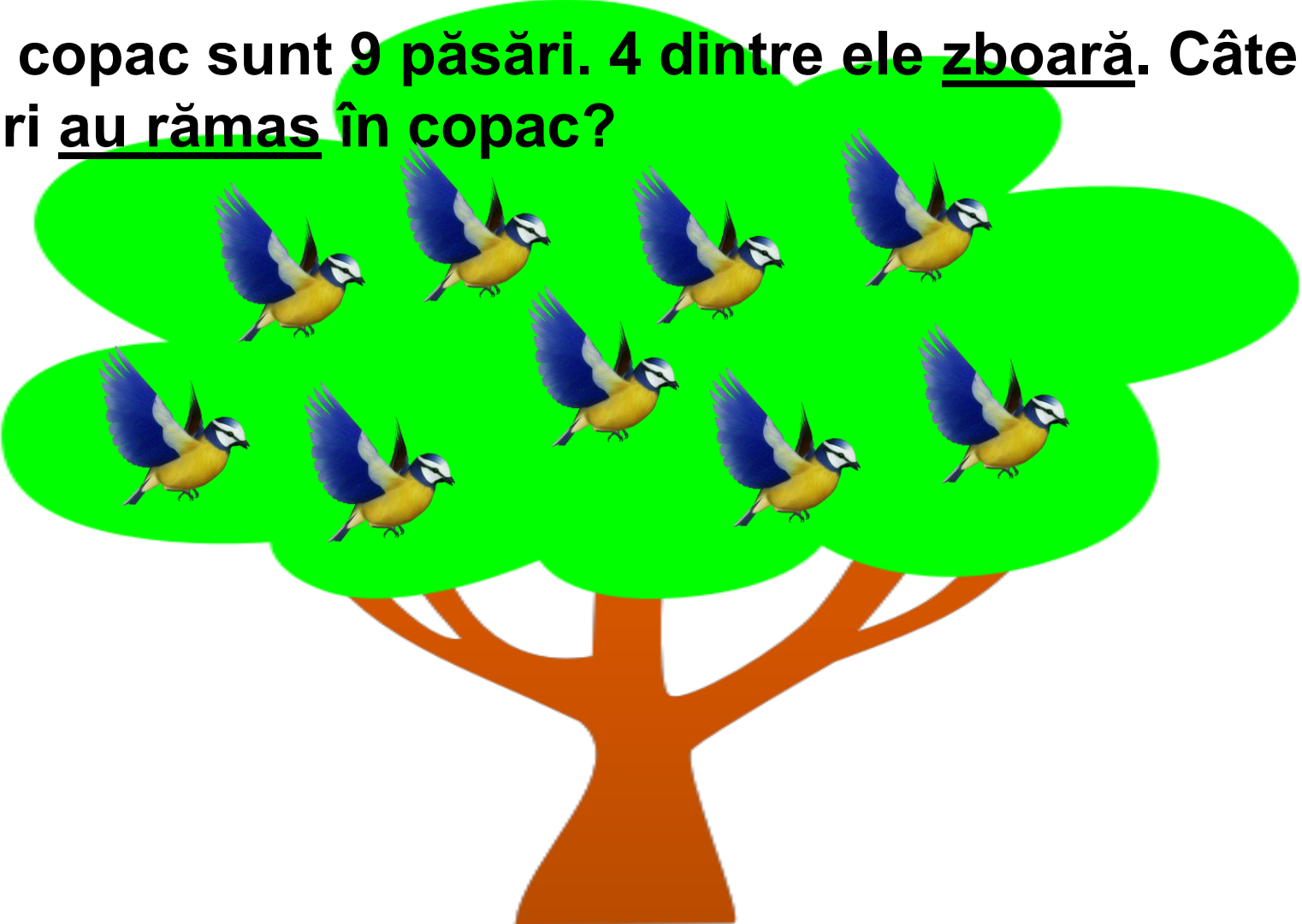

Paula a cules pentru mama ei 4 flori mov și 5 flori galbene. Câte flori a cules Paula?

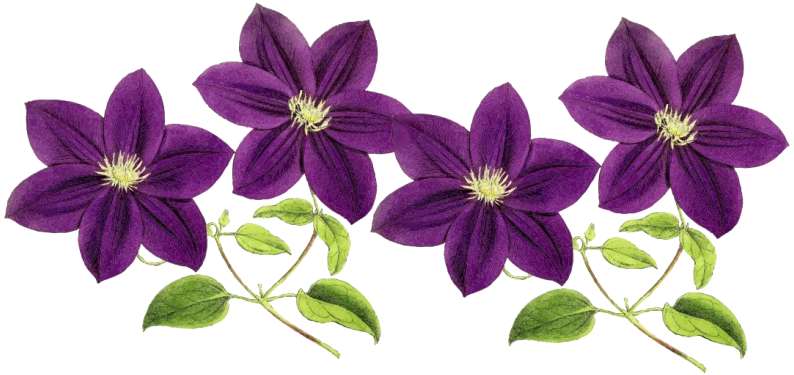

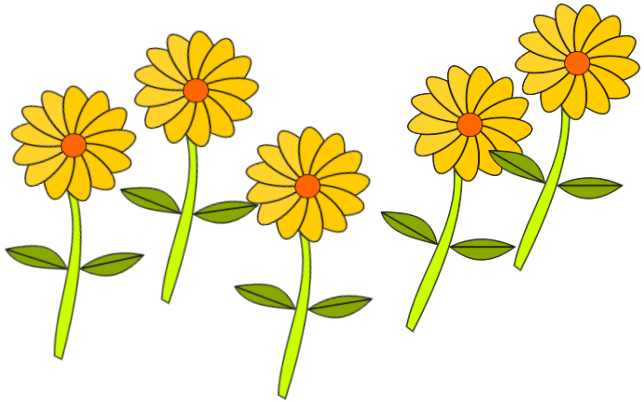

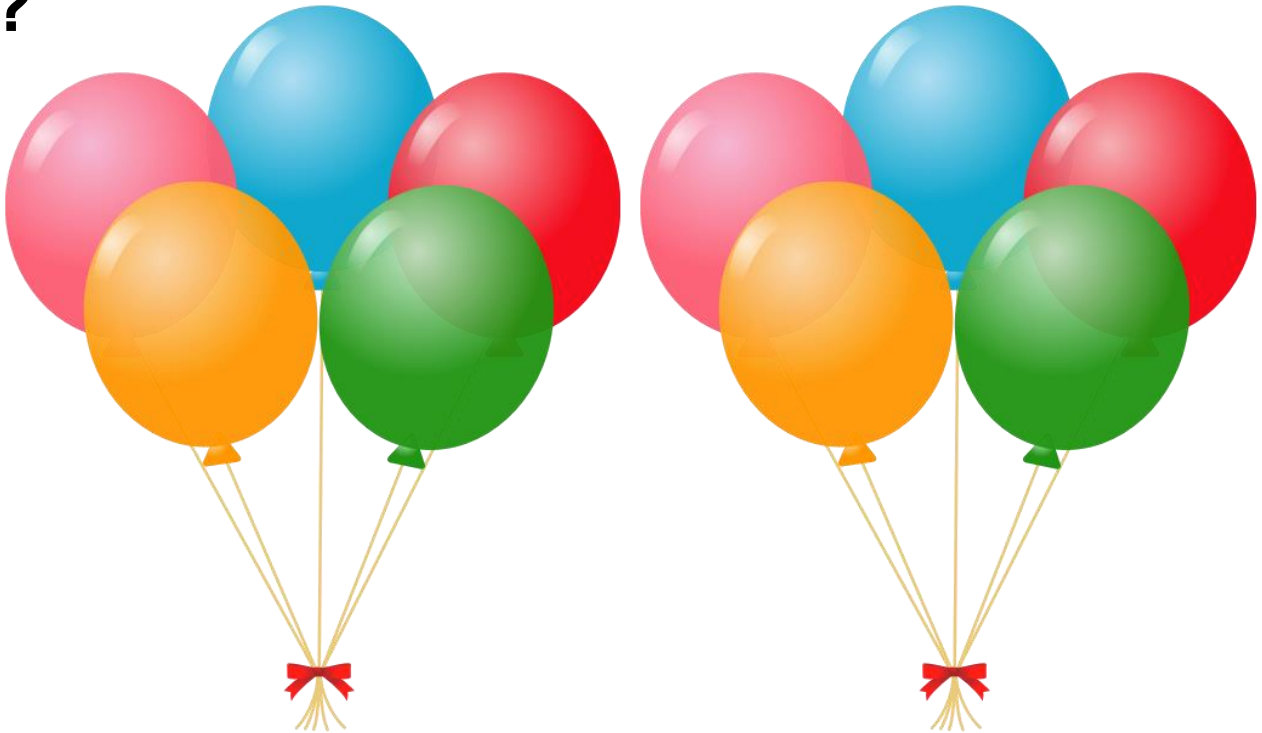

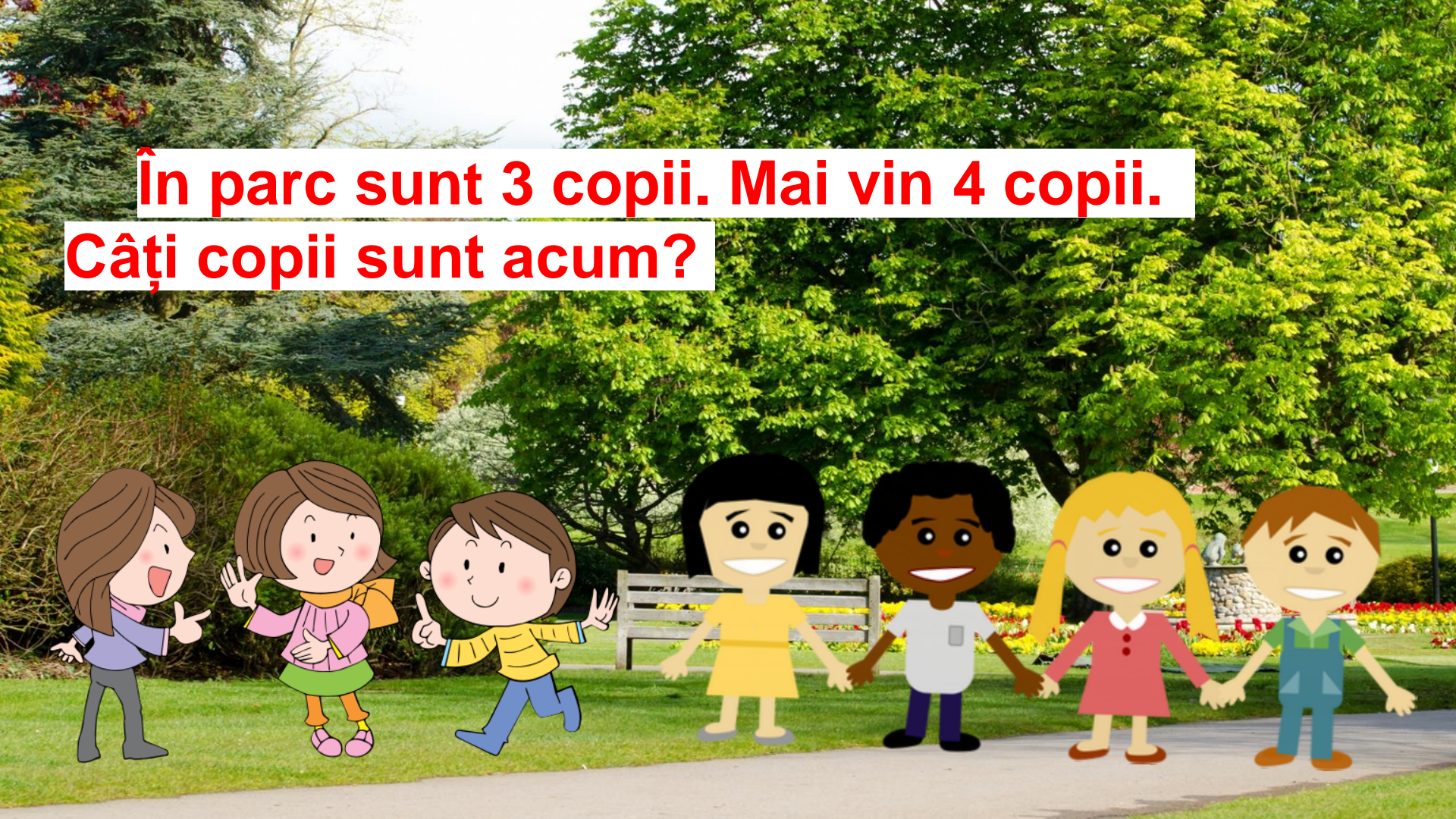

Andrei a cumpărat pentru aniversarea sa 10 baloane. 5 baloane s-au spart. Câte baloane au mai rămas?

În parc sunt 3 copii. Mai vin 4 copii.
Câți copii sunt acum?